POLIGONI E PERIMETRI

▪ **Osserva i seguenti poligoni e poi completa la tabella.**

	NOME	Ha tutti i lati uguali?	Ha tutti gli angoli uguali?	Quanti assi di simmetria possiede?
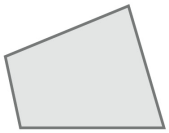	.....	.....	.....	.....
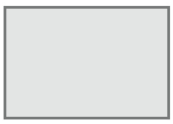	.....	.....	.....	.....
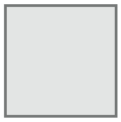	.....	.....	.....	.....
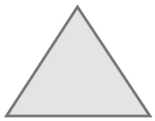	.....	.....	.....	.....

▪ **Misura con il righello la lunghezza in centimetri dei lati dei seguenti poligoni e completa la tabella.**

	MISURA DEI LATI	MISURA DEL PERIMETRO
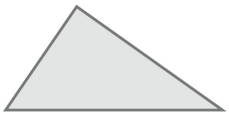	....	.....
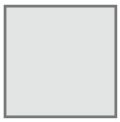	....	.....
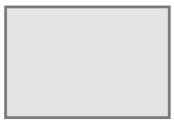	....	.....

RICONOSCERE LE CARATTERISTICHE DI FIGURE PIANE E DETERMINARE IL PERIMETRO.

© 2024 Giunti Scuola S.r.l., Firenze | *La Vita Scolastica*

Nome: _____

Classe: _____ Data: _____

GIUNTI Scuola
star bene a scuola