Nome ..... Classe ..... Data .....

ANALOGIE E OMOLOGIE

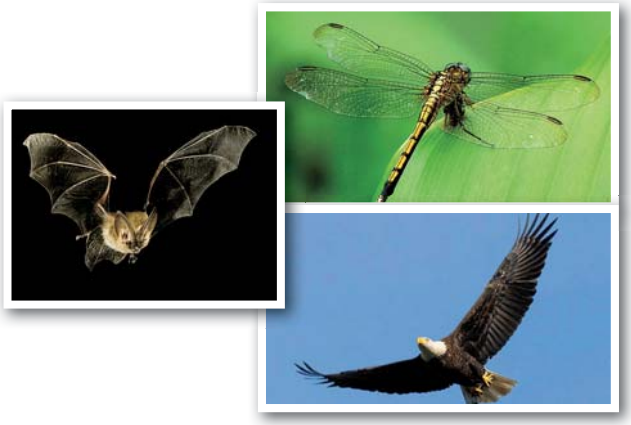

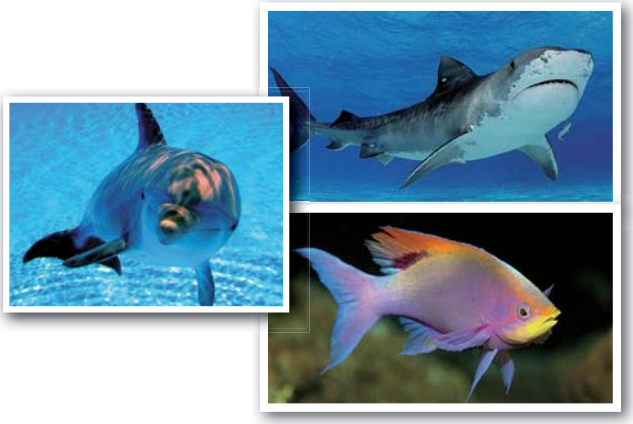

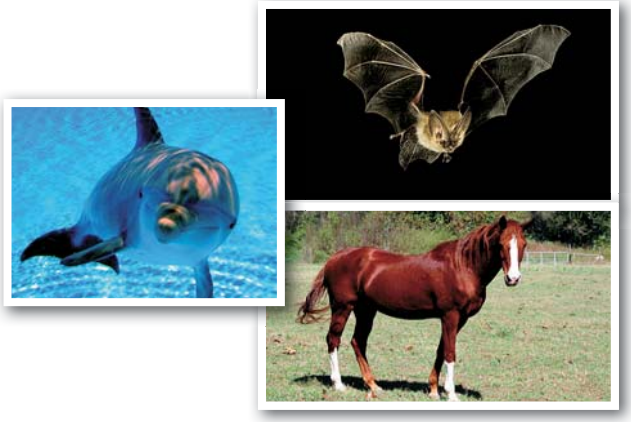

• Che cosa hanno in comune questi gruppi di animali? Disegna nei riquadri vuoti un animale a tua scelta che faccia parte del gruppo.

ARTI ANALOGHI

OMOLOGHI

COMPRENDERE IL SIGNIFICATO DI STRUTTURE ANALOGHE (STESSA FUNZIONE) E OMOLOGHE (STESSA ORIGINE).

© 2015 Giunti Scuola S.r.l., Firenze